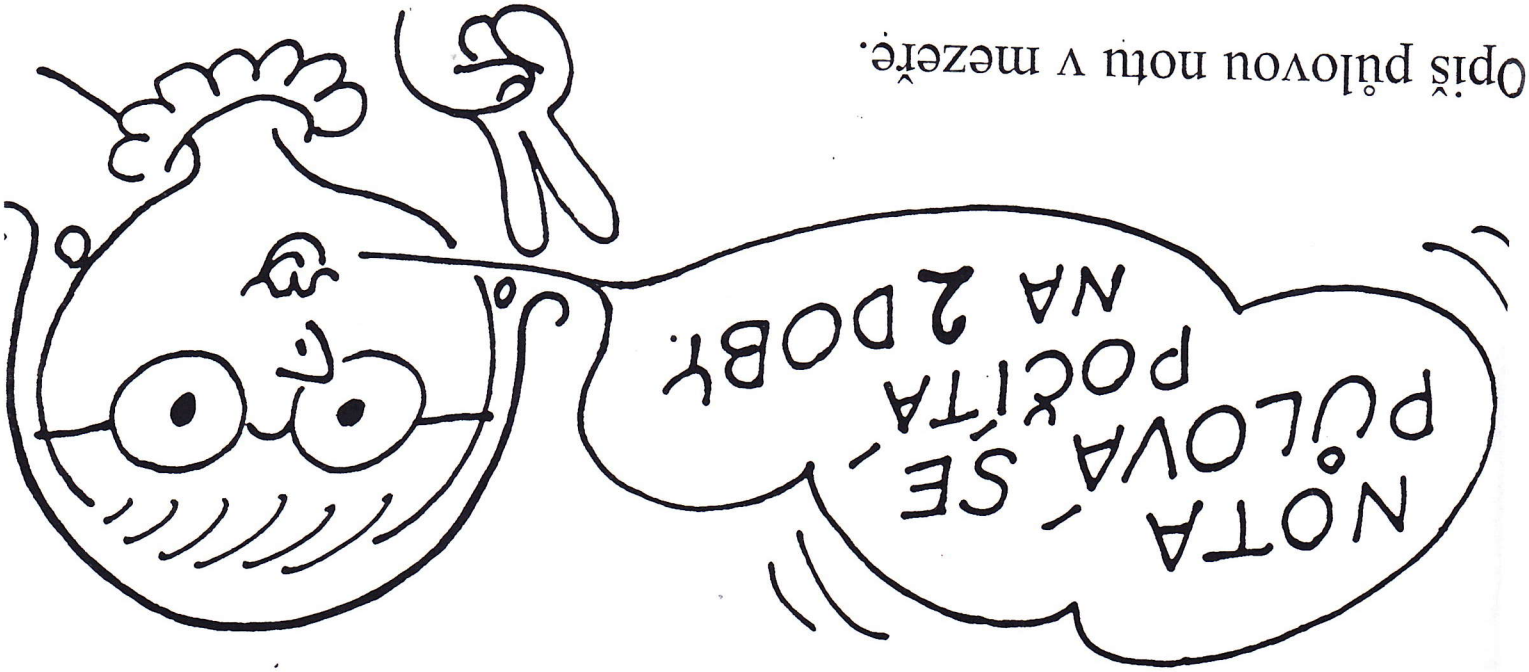

Opiš půlovou notu v mezeře.

Půlová nota

PRÁZDNÉ BŘÍŠKO, NOŽKU MÁ,
je to nota PŮLOVÁ.
První druhá, první druhá,
DVĚ DOBY SI POČÍTÁ.

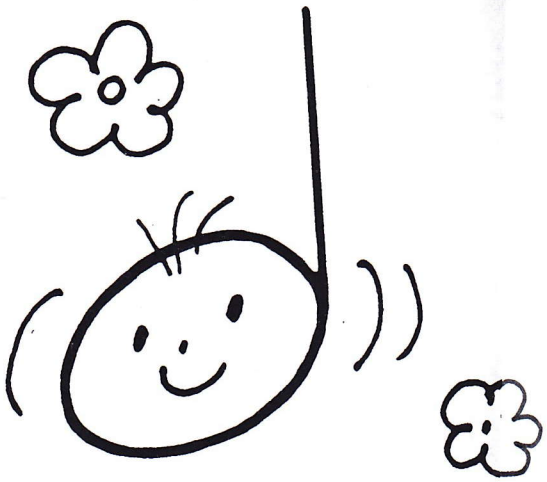

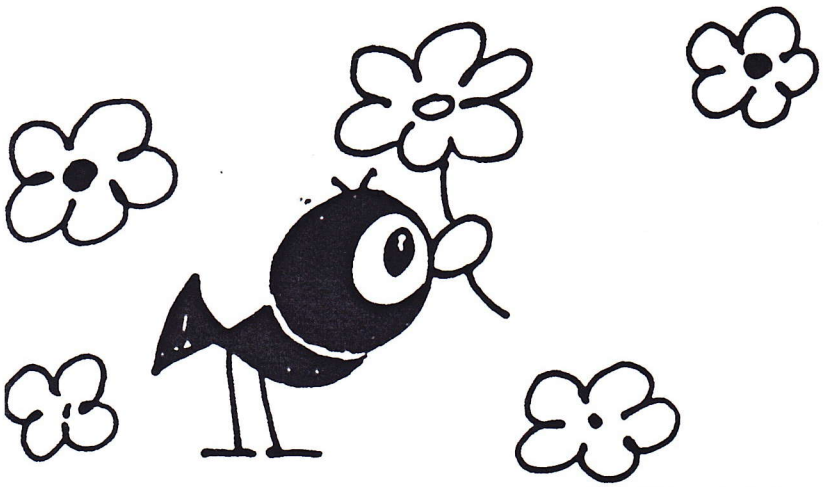

Opiš půlovou notu na lince

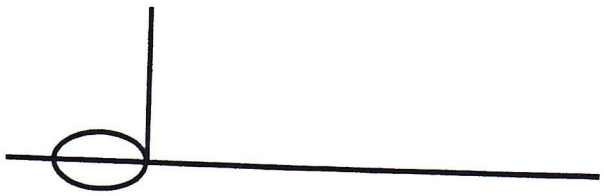